Nombre: _____ Curso: _____ Fecha: _____

5. El relieve marino

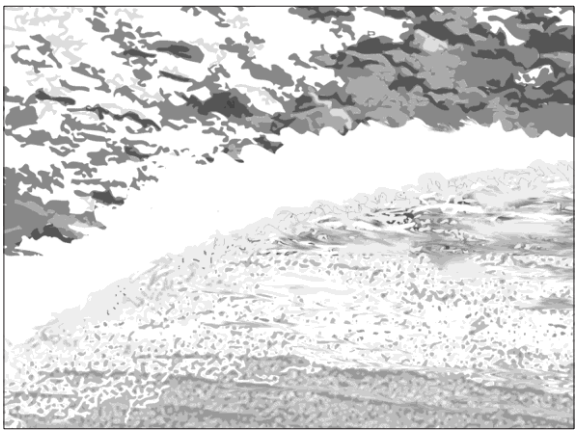

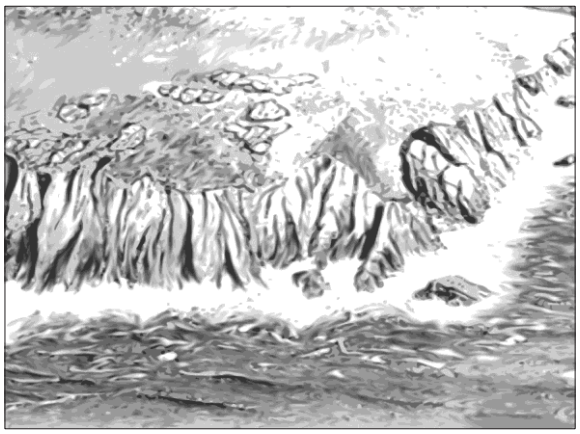

El oleaje marino y el viento dan lugar a dos tipos de relieve costero.

1. _____ **2.** _____

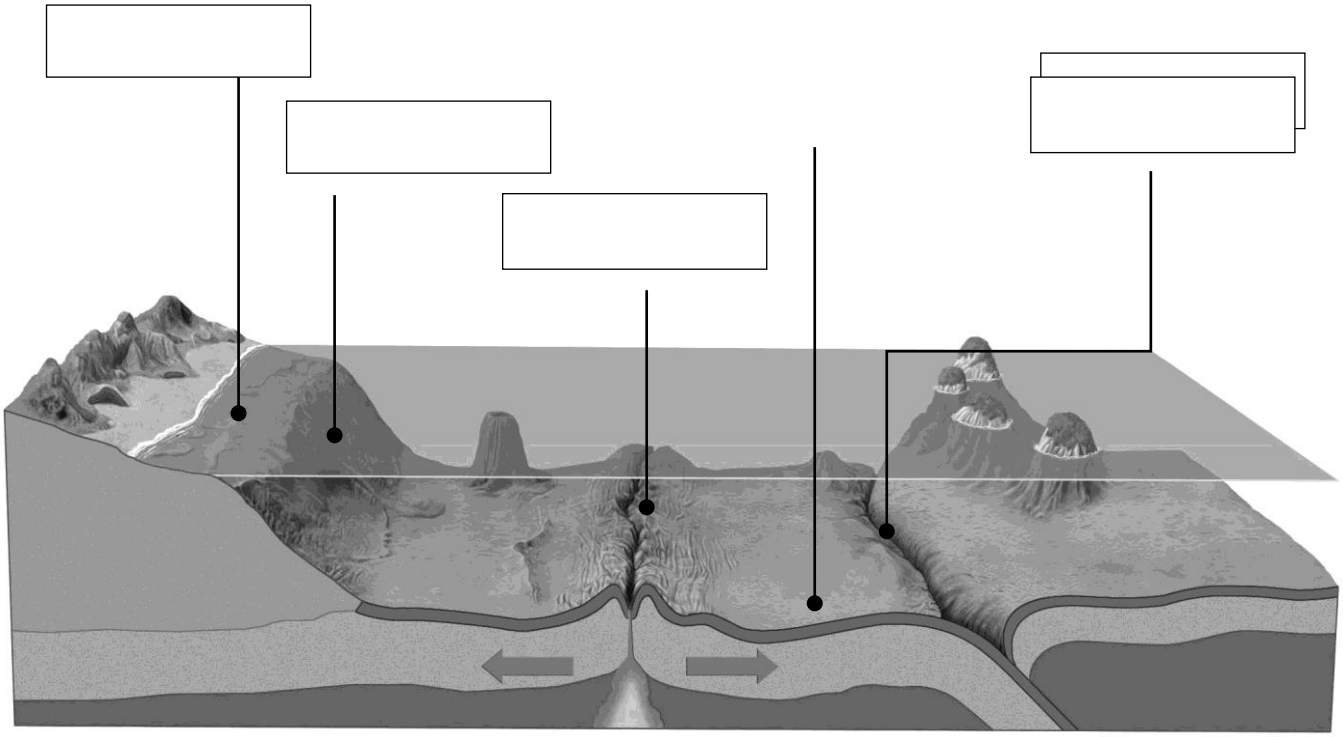

El fondo de los océanos, al igual que la superficie de los continentes, presenta formas de relieve.

Actividades

1. Escribe debajo de los dos primeros dibujos los nombres de las formas de relieve costero que representan.
2. Rellena las cartelas del tercer dibujo con los nombres de las formas de relieve del fondo oceánico.

MATERIAL FOTOCOPIABLE / © Oxford University Press España, S. A.